Задания

Задания Д В24 № 6300

Укажите рисунок, на котором изображён плод ягода.

	1)	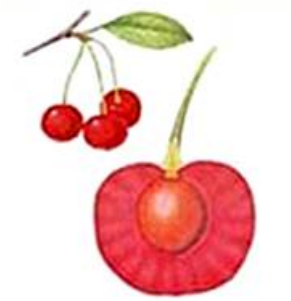
	2)	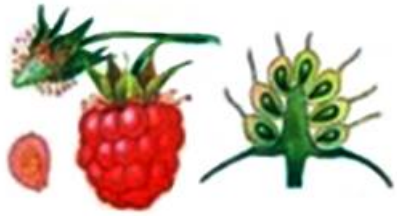
	3)	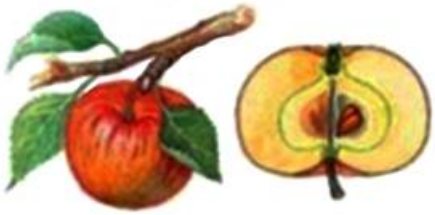
	4)	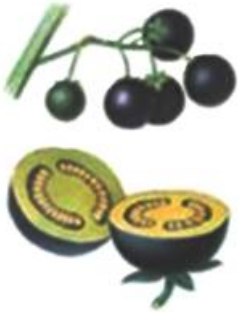

Пояснение.

Это задание ещё не решено, приводим решение прототипа.

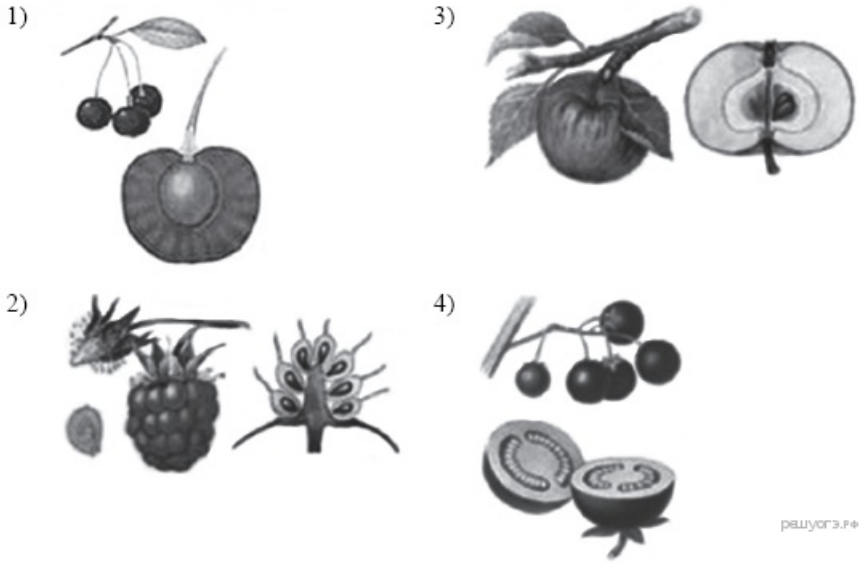

Укажите рисунок, на котором изображён плод ягода.

Под цифрами 1 — костянка, 2 — многокостянка, 3 — яблоко, 4 — ягода.

Правильный ответ указан под номером 4.

Прототип задания