## Задания

**Задания Д В24 № 6300**

Укажите рисунок, на котором изображён плод ягода.

| | | |
|---|---|---|
| | 1) | 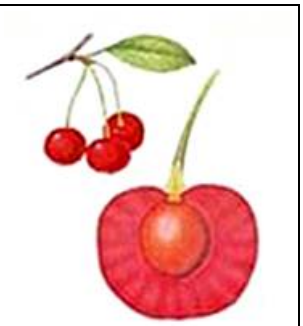 |
| | 2) | 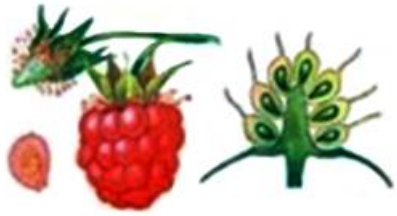 |
| | 3) | 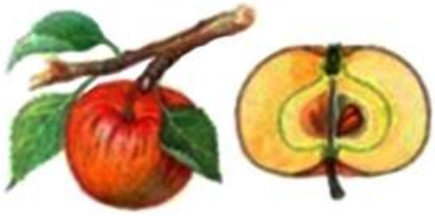 |
| | 4) | 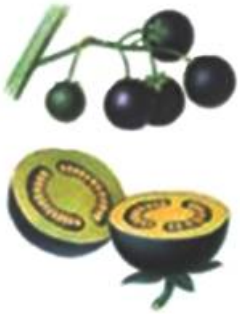 |

**Пояснение.**

Это задание ещё не решено, приводим решение прототипа.

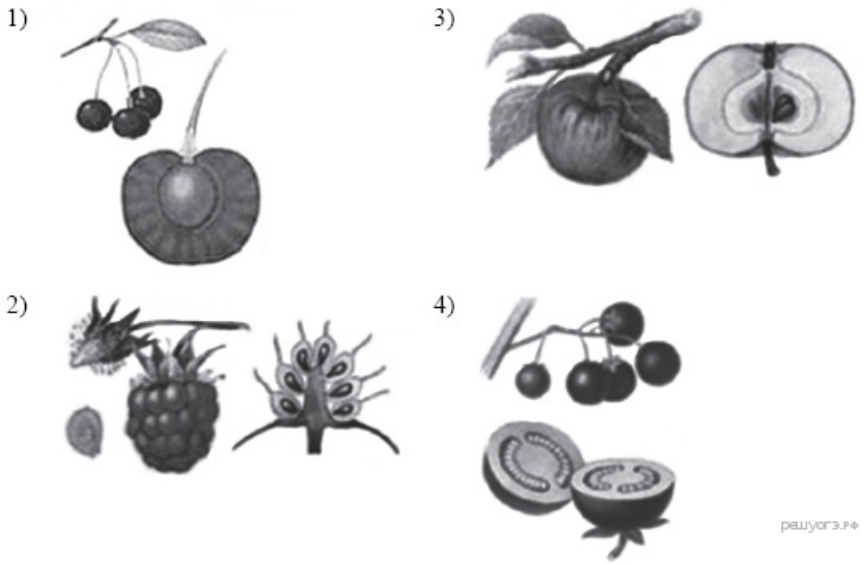

Укажите рисунок, на котором изображён плод ягода.

Под цифрами 1 — костянка, 2 — многокостянка, 3 — яблоко, 4 — ягода.

Правильный ответ указан под номером 4.

Прототип задания